①

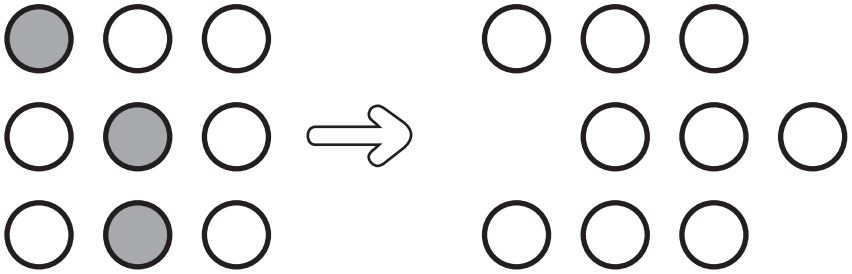

②

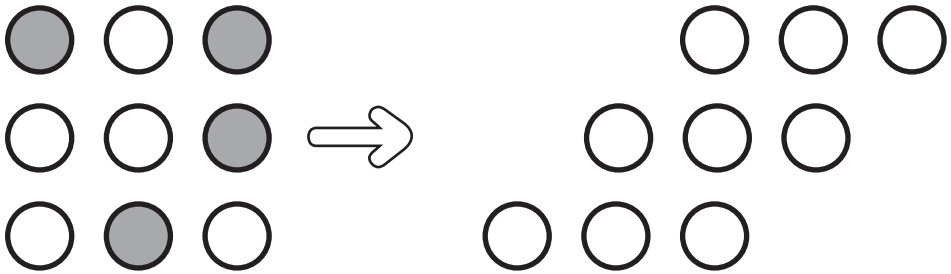

③

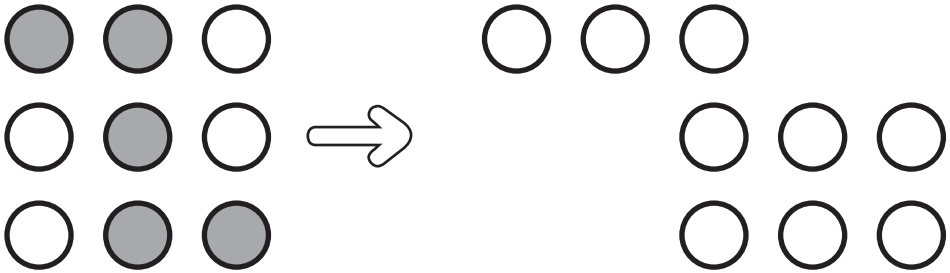

④

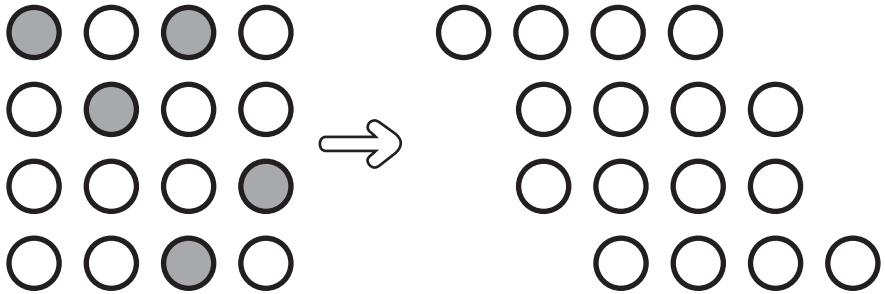

⑤

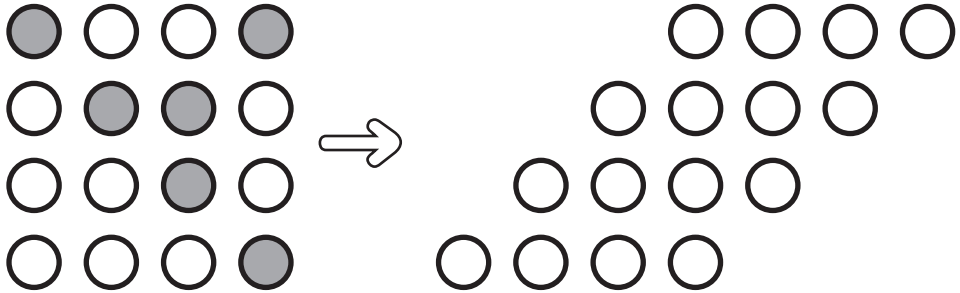

⑥

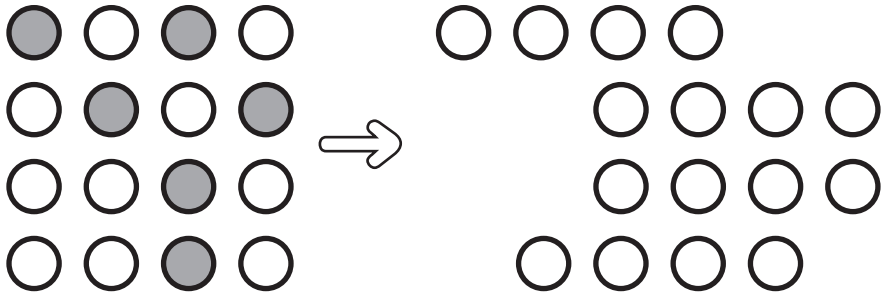

無断複写・配布を禁じます

①

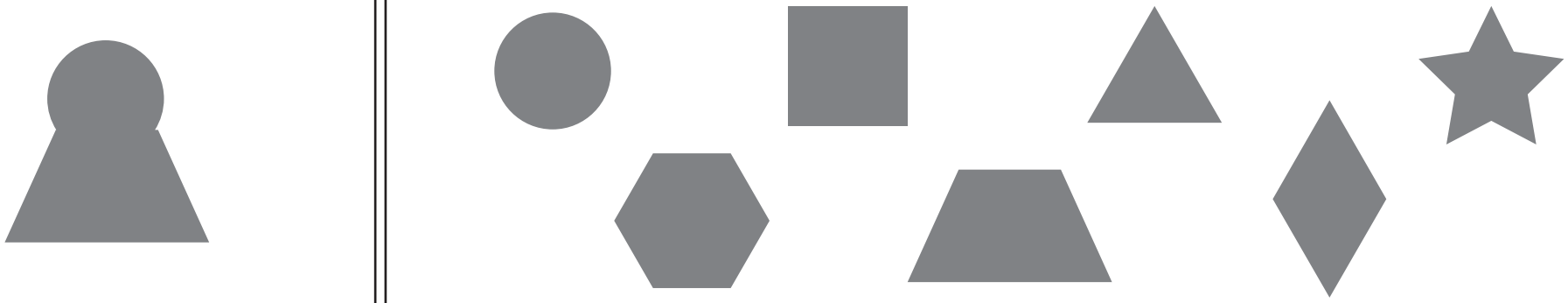

②

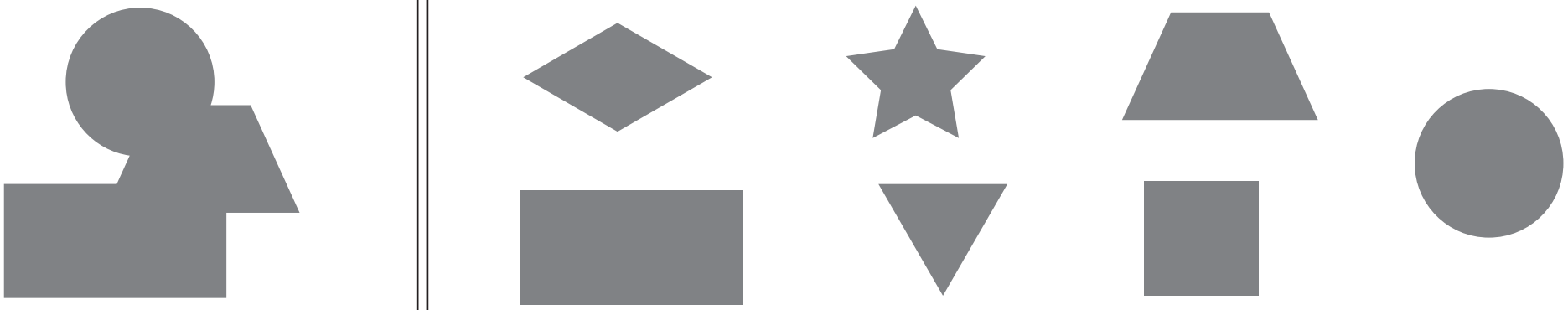

③

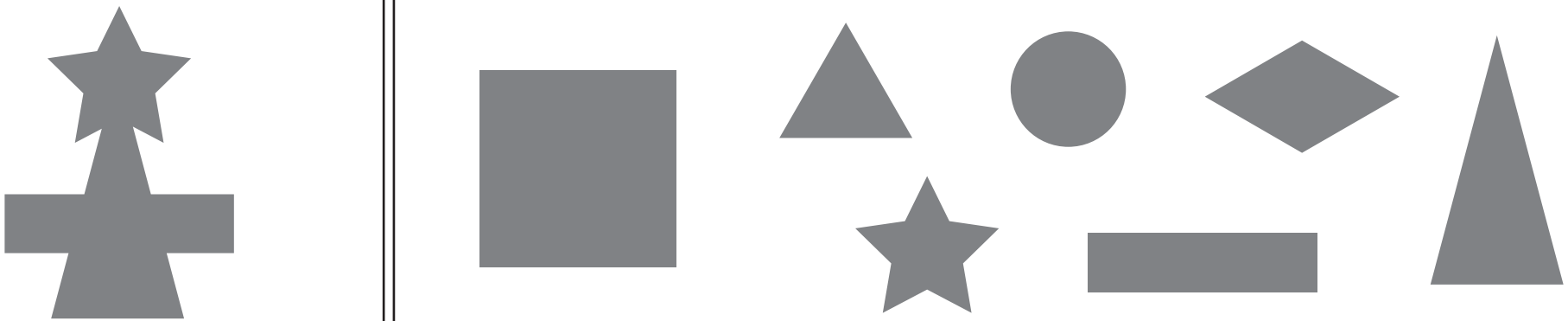

無断複写・配布を禁じます

①

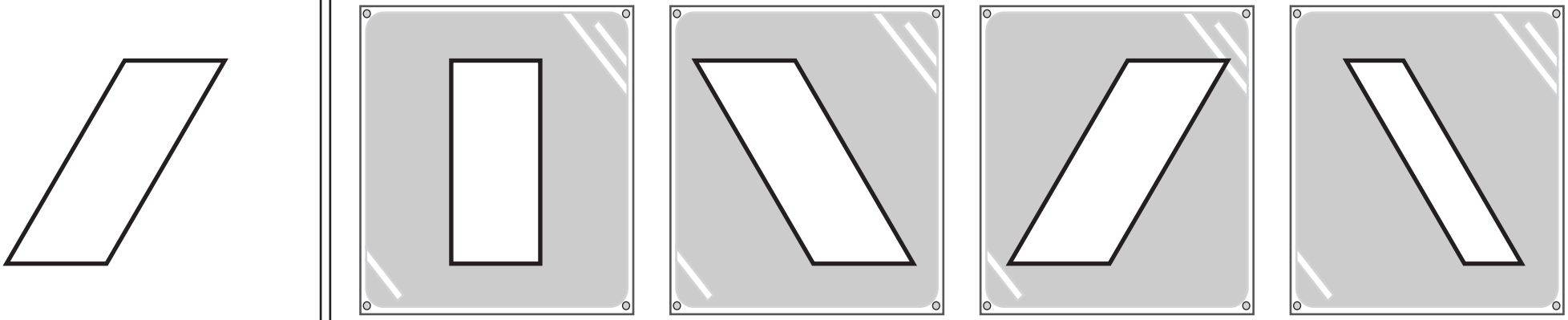

②

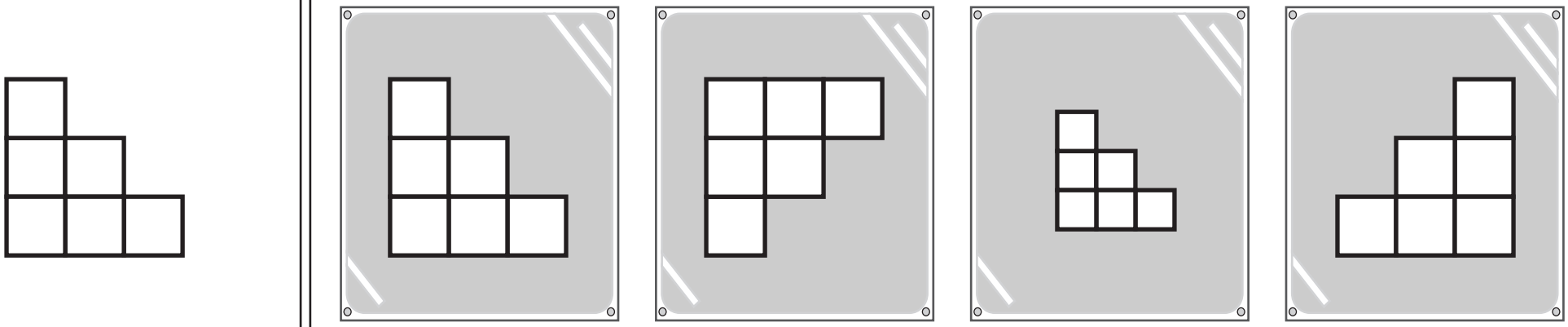

③

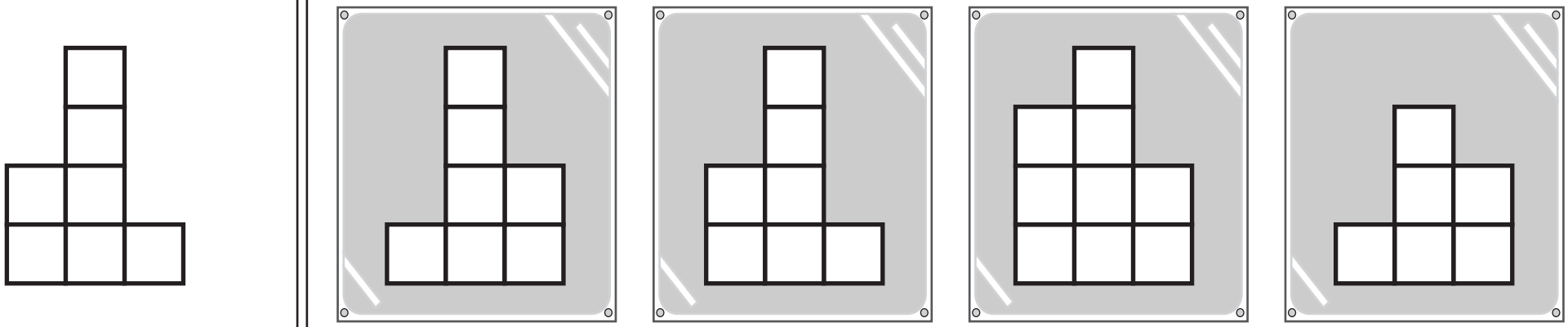

無断複写・配布を禁じます

確認問題「図形」第２回　問題文と解答

問題１

左の形を矢印の右のようにずらすと、黒い丸はどこになりますか。黒い丸になる部分に、鉛筆で塗りましょう。①ができたら②～⑥も同じように塗りましょう。
（筑波大学附属小学校　2010 年）

解答…省略

問題２

左の影の形は、右のどの形を使ってできているでしょうか。使っている形を全部見つけて、赤のクーピーペンで〇をつけましょう。①ができたら②・③も同じように〇をつけましょう。
（立教女学院小学校　2012 年）

解答…省略

問題３

左の形を鏡に映すと、どのように見えるでしょうか。その形を右の４つの中から選んで、青のクーピーペンで〇をつけましょう。①ができたら②・③も同じように〇をつけましょう。
（四天王寺学園小学校　2011 年）

解答…（青のクーピーペンで〇を）　①左から 2 番目　　②右端　　③左端

終

★ご案内★

今回の『確認問題「図形」第 2 回』はいかがでしたでしょうか。
今回の 3 問が不正解だったお子さま、又は、今回の 3 問は正解したけど、本当にそれだけの力がついているのかを確かめたいという方は、別売りの
『確認問題「図形」第 2 回　（学習強化編）』　（500 円　ダウンロード販売）
で、学習強化を図ってください。
入試前までに、どの問題も確実に正解できるようにしておきましょう。